CONSEJERÍA DE EDUCACIÓN GOBIERNO DE LA RIOJA
CULTURA, JUVENTUD Y DEPORTES

PRUEBAS LIBRES PARA LA OBTENCIÓN DEL TÍTULO DE GRADUADO EN EDUCACIÓN SECUNDARIA. Septiembre 2.012

ÁMBITO SOCIAL

Datos del aspirante
Apellidos.....
Nombre.....
D.N.I.....

INSTRUCCIONES GENERALES

Hora de comienzo 12,30 horas
Duración: Una hora y media

.- Haga una lectura pausada de las cuestiones antes de escribir la respuesta.
.- Realice primero aquellos ejercicios que tenga seguridad en su resolución. Deje para el final aquellos que tenga dudas.
.- Cuide la presentación y escriba el proceso de solución de forma ordenada.
.- Antes de entregar los ejercicios, revíselos minuciosamente.

1.-

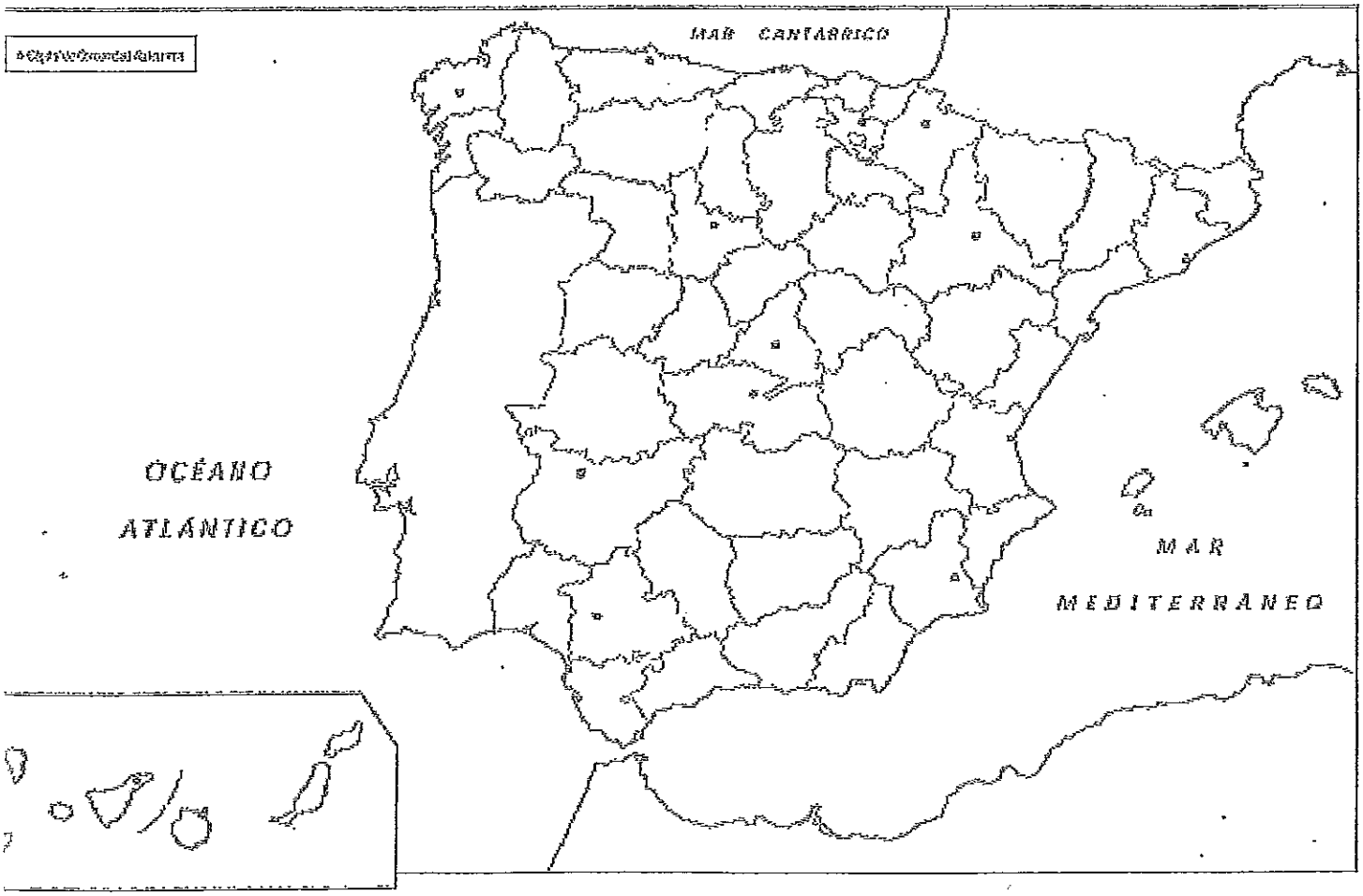

Mapa político de España: (1 punto)

.- Sitúa en el mapa las siguientes provincias. Badajoz; Ávila; Jaén; Lérida; Murcia; Orense; Huesca; Palencia; Castellón y Salamanca.

MAPA POLÍTICO ESPAÑA

2.-

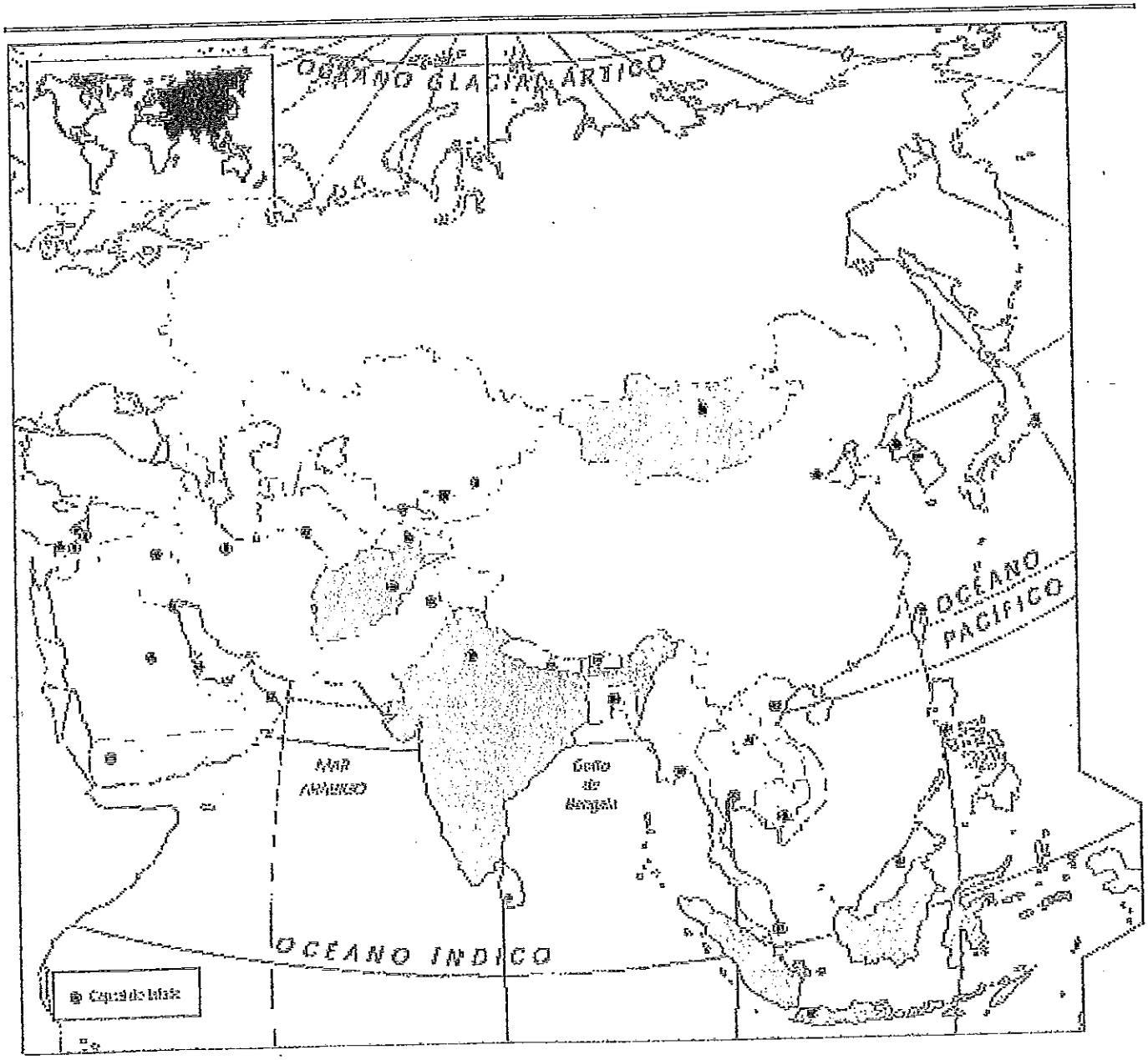

Mapa político de Asia. (1 punto)

Sitúa en el mapa los siguientes estados: Mongolia; Nepal; Vietnan; Indonesia; Irán; Yemen Líbano; Corea del Norte; Taiwan e India.

ASICA POLÍTICA

3.-

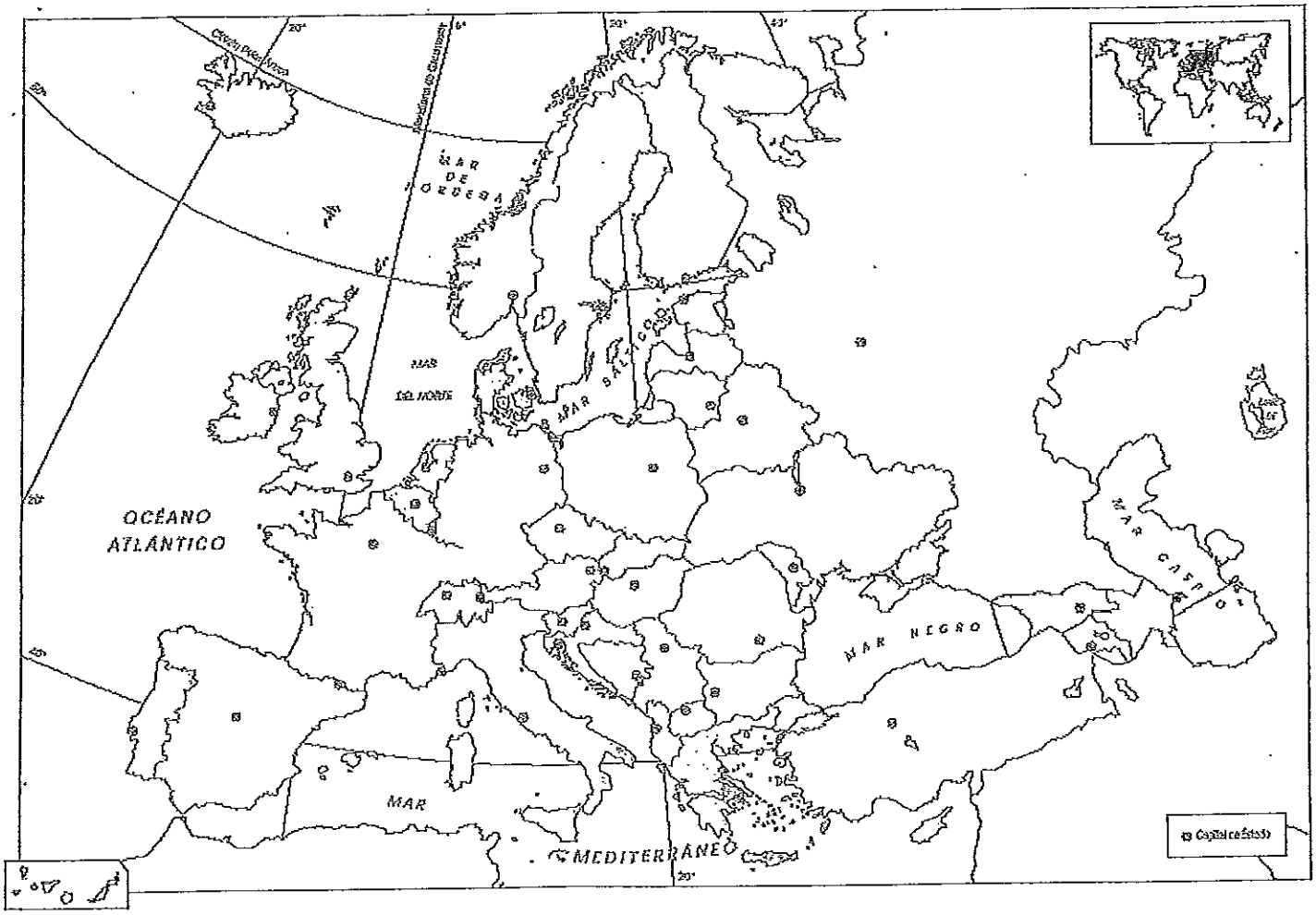

Mapa político de Europa. (1 punto)

Sitúa en el mapa: Holanda; Estonia; Austria; Finlandia; Servia; Irlanda ; Polonia: Luxemburgo; Bielorusia y Lituania.

EUROPA POLÍTICA

4.-

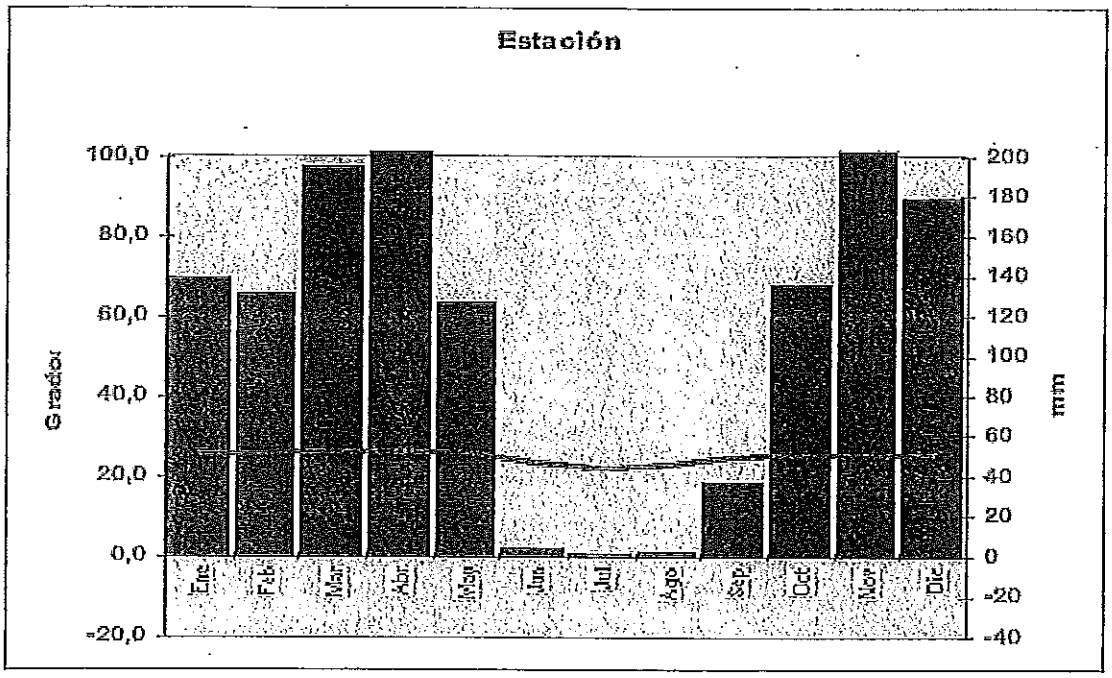

Comenta el siguiente climograma. (Tres puntos)

	E	F	M	A	M	J	J	A	S	O	N	D	Med.
T(°C)	25.5	25.9	26.3	26.2	25.6	23.2	21.8	23	24.9	25.4	25.1	23.6	24.7
P(mm)	139	131	195	211	127	4	1	2	37	135	235	179	1396

5.- Las fuentes de energía: Definición; Clasificación; Localización y fuentes de energía alternativas. (3 puntos).

6.- Definir los siguientes conceptos: Aparcería; Industria siderúrgica; Plataforma continental; Megalópolis. (1 punto)

7.- La Revolución Industrial. (tres puntos).

8.- La descolonización. (tres puntos).

9.- Define los siguientes conceptos: Jacobinos; Guerra Fría; Tratados de Versalles; Bolcheviques. La Restauración. (Dos puntos)

10.- Enumera cronológicamente los siguientes acontecimientos: (1 punto)

.- Primera República Española.

.- Guerra de la Independencia en España.

.- Dictadura de Primo de Rivera.

.- La Guerra civil española.

.- Reinado de Alfonso XII.

11.- Relaciona los siguientes personajes con los acontecimientos históricos. (1 punto)

1.- Guerra de la Independencia	1.- Watt
2.- Movimiento obrero.	2.- Cavour.
3.- Revolución Industrial.	3.- Bakunin.
4.- Unificación italiana.	4.- Napoleón.
5.- II Guerra Mundial.	5.- Yalta.

EDUCACIÓN PLÁSTICA, VISUAL Y MUSICAL y EDUCACIÓN Y CIUDADANÍA
(Diez puntos)

1.- ¿Qué es el claroscuro? (1 punto)

2.- Define un polígono regular y cita tres ejemplos. (1 punto)

3.- Cita y explica tres técnicas pictóricas. (1 punto)

4.- Relaciona mediante una flecha el nombre de estos teatros de ópera con la ciudad que les corresponde: (1 punto)

Metropolitan Opera House	Madrid
Teatro Real	Barcelona
La Fenice	Nueva York
Liceo	Venecia
Teatro Bolshoi	Moscú.

5.- Relaciona con una flecha a estos músicos con su país de origen. (1 punto)

Mussorgsky	España
Sibelius	Hungría
Grieg	Finlandia
Bartok	Rusia
Albéñiz	Noruega

6.- Cita tres instrumentos de cuerda; tres de viento y tres de percusión. (1 punto)

1ª. Ordena en el tiempo cada uno de los siguientes acontecimientos históricos fundamentales en la conquista de la ciudadanía: *(emplea para ello flechas)* **(Dos puntos)**

Democracia en Atenas: 1ª de la historia	Siglo XIX
Extensión de la ciudadanía romana a todo el Imperio (Caracalla)	Siglo XVIII (1776, 1789)
Revolución Gloriosa (Inglaterra): 1ª monarquía parlamentaria de la historia	Siglo XX (1948)
Independencia de los EE.UU. (serán la 1ª democracia moderna) y Revolución Francesa	Siglo III d. C.
Comienzos del Movimiento Obrero	Siglo XVII (1688)
Declaración Universal de los Derechos Humanos (Asamblea General de la ONU)	Siglo V a. C.

2ª. Relaciona cada generación de derechos humanos (DD. HH.) con el tipo de derechos reivindicados (columna de la izquierda), y con los procesos históricos que supusieron su conquista (columna de la derecha): *(emplea para ello flechas)* **(Dos puntos)**

Derechos sociales, económicos y culturales	Tercera generación de DD. HH.	Movimiento obrero (ss. XIX-XX)
Derecho a la paz, al desarrollo de los pueblos y respeto al Medio Ambiente	Primera generación de DD. HH.	Descolonización de los pueblos
Derechos personales, civiles y políticos	Segunda genración de DD. HH.	Revoluciones liberales del siglo XVII (Inglaterra, Holanda, Francia, EE. UU.)